総まとめ 評価 ☺ ☺ ☹　　月　　日

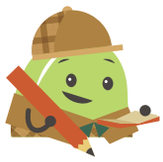

3 4年 算数

垂直・平行と四角形
2けたでわるわり算　がい数

1 下の図をみて答えましょう。

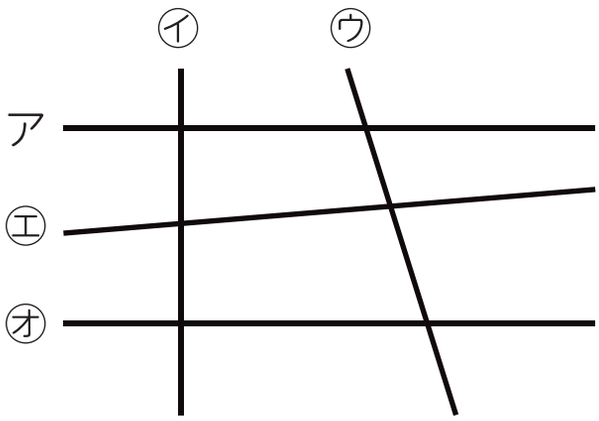

① アに平行な直線はどれですか。

（　　）

② アに垂直な直線はどれですか。

（　　）

2 計算しましょう。

① 81 ÷ 24 =

② 667 ÷ 31 =

3 次の数を四捨五入して、千の位までのがい数にしましょう。

① 3492　（　　）

② 51893　（　　）

③ 247515　（　　）

当プリントはサイト内で無料ダウンロードできます。データの二次配布、有償配布は禁止です。