2

◆10 よりおおきいかず

10 といくつ？

なまえ

- 10 のまとまりに まるをつけましょう。
- 10 といくつかにわけて かずを かぞえましょう。

①

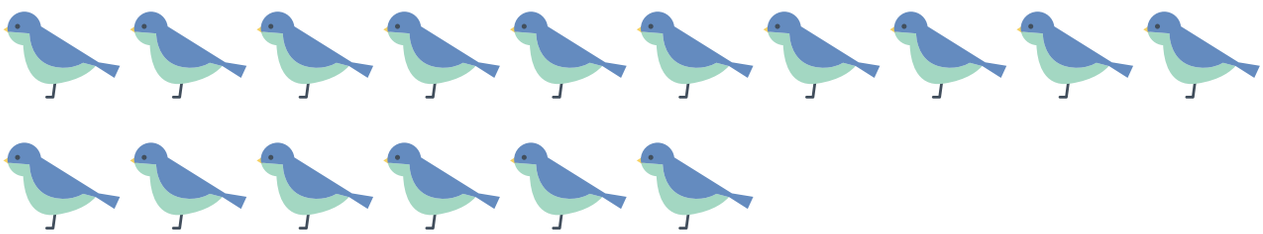

10 と □ で □

②

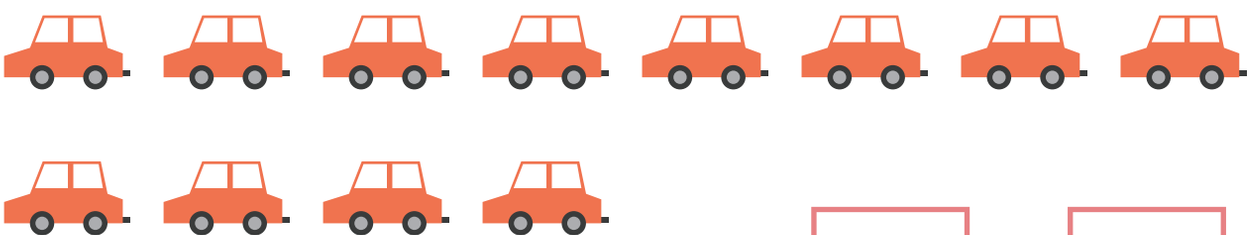

10 と □ で □

③

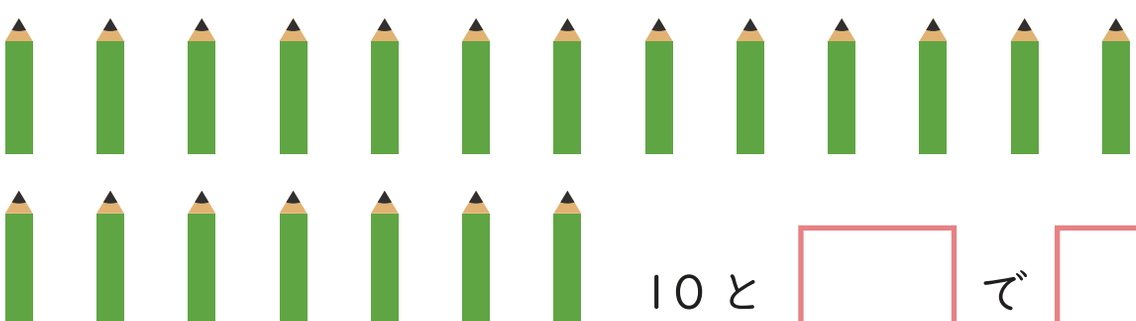

10 と □ で □

④

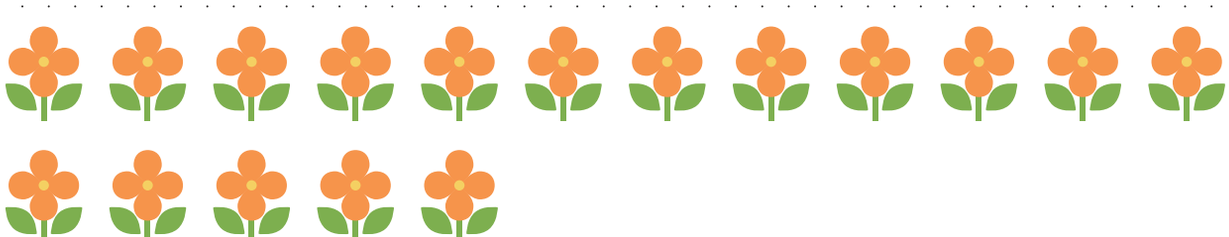

10 と □ で □

当プリントはサイト内で無料ダウンロードできます。データの二次配布、有償配布は禁止です。