1

◆数をかぞえよう

1000までの数

名まえ

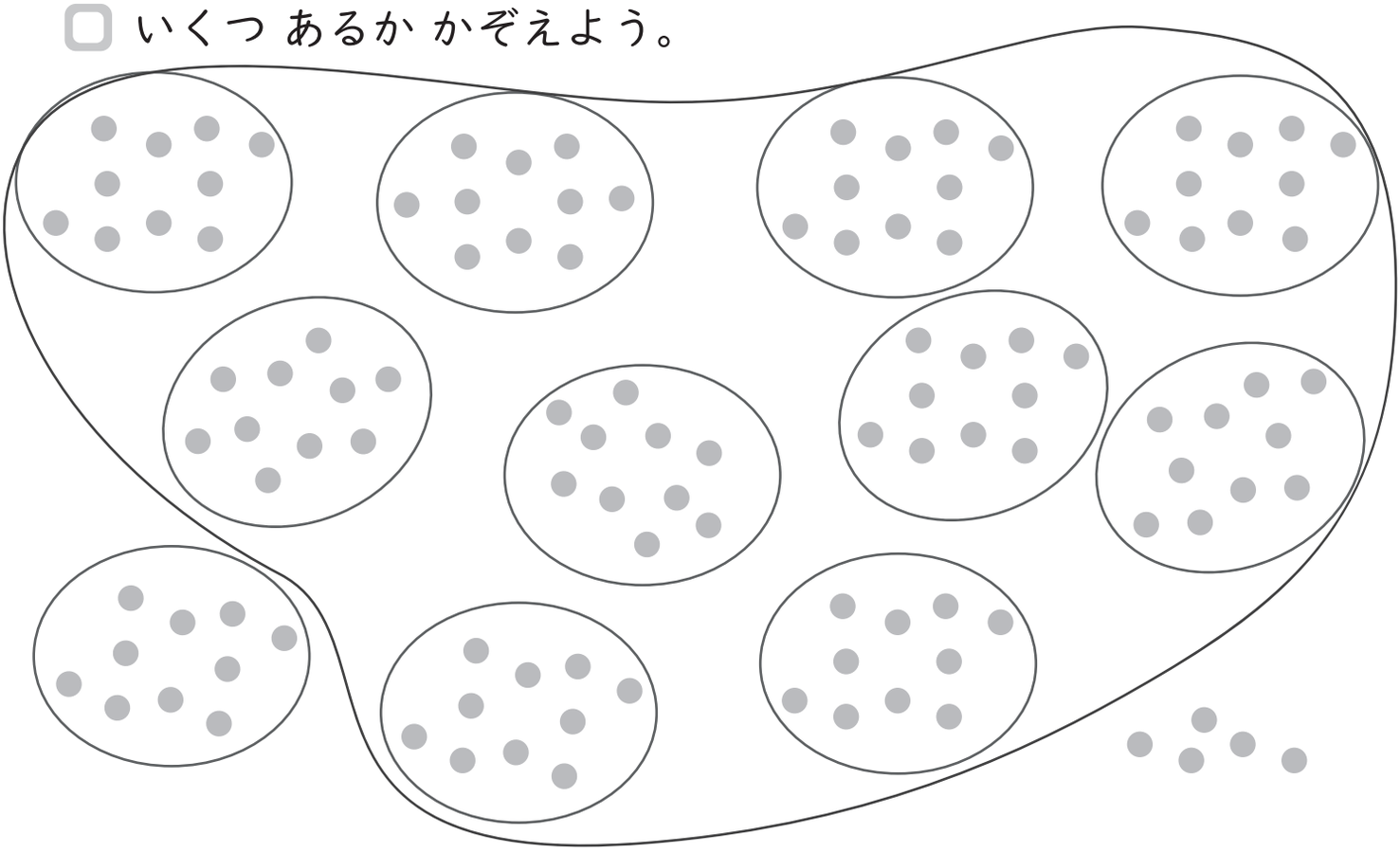

□ いくつあるかかぞえよう。

① 10ずつまるでかこみましょう。

② 10のまとまりはいくつできましたか。 11 こ

③ 100ずつまるでかこみましょう。

④ 100のまとまりはいくつできましたか。 1 こ

⑤ ぜんぶでいくつありますか。 115 こ

まめつぶワーク
(http://mameppu.com/)
当プリントはサイト内で無料ダウンロードできます。データの二次配布、有償配布は禁止です。

2

◆数をかぞえよう

1000までの数

名まえ

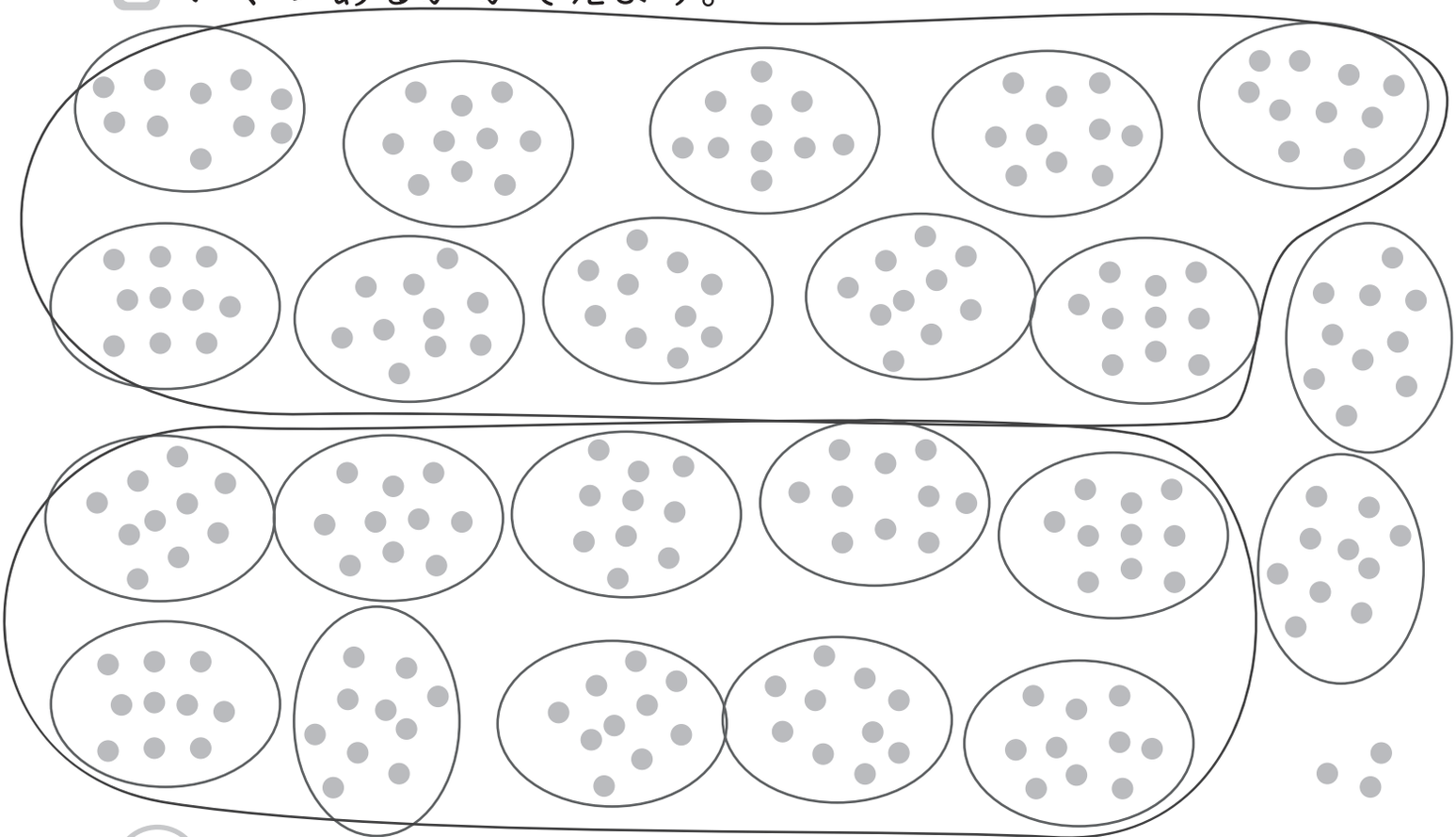

□ いくつあるかかぞえよう。

① 10ずつまるでかこみましょう。

② 10のまとまりはいくつできましたか。 22 こ

③ 100ずつまるでかこみましょう。

④ 100のまとまりはいくつできましたか。 2 こ

⑤ ぜんぶでいくつありますか。 223 こ

まめつぶワーク
(http://mameppu.com/)
当プリントはサイト内で無料ダウンロードできます。データの二次配布、有償配布は禁止です。

3

◆数をかぞえよう

1000までの数

名まえ

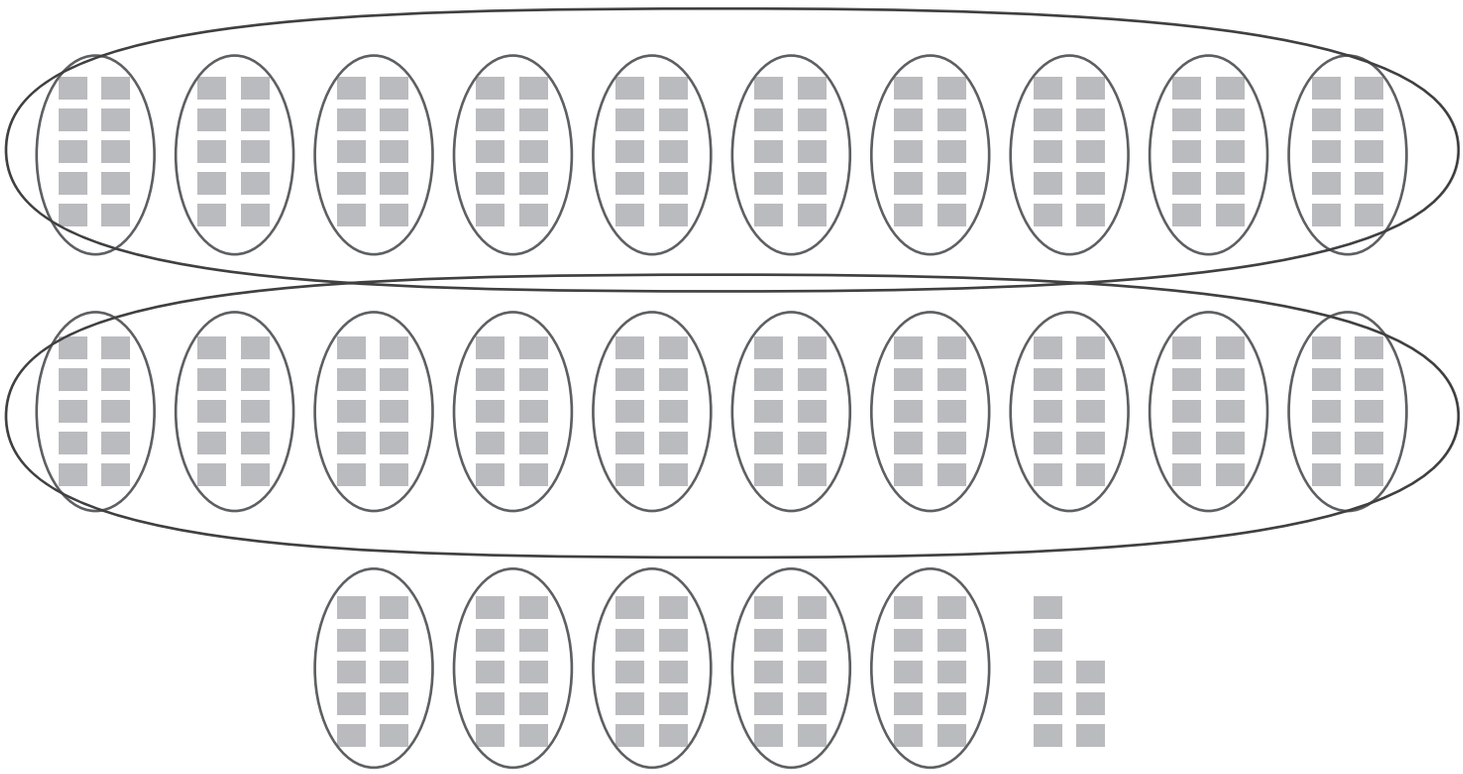

□ いくつあるかかぞえよう。

① 10ずつまるでかこみましょう。

② 10のまとまりはいくつできましたか。 25 こ

③ 100ずつまるでかこみましょう。

④ 100のまとまりはいくつできましたか。 2 こ

⑤ ぜんぶでいくつありますか。 258 こ

まめつぶワーク
(http://mameppu.com/)
当プリントはサイト内で無料ダウンロードできます。データの二次配布、有償配布は禁止です。

4

◆数をかぞえよう

1000までの数

名まえ

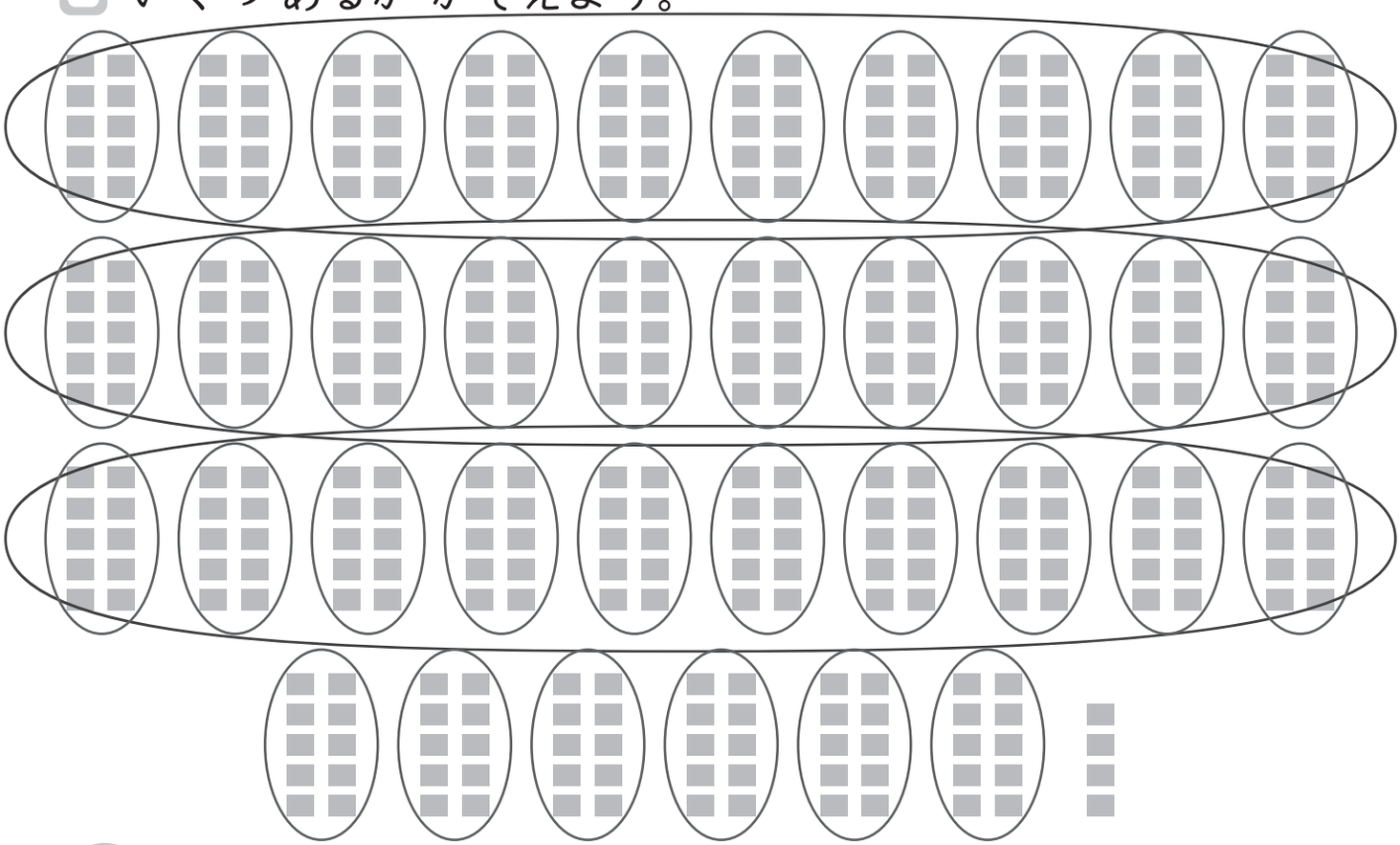

□ いくつあるかかぞえよう。

① 10ずつまるでかこみましょう。

② 10のまとまりはいくつできましたか。 36 こ

③ 100ずつまるでかこみましょう。

④ 100のまとまりはいくつできましたか。 3 こ

⑤ ぜんぶでいくつありますか。 364 こ

まめつぶワーク
(http://mameppu.com/)
当プリントはサイト内で無料ダウンロードできます。データの二次配布、有償配布は禁止です。