


1000 までの数

10 円玉のまい数と、金がかくを答えましょう。

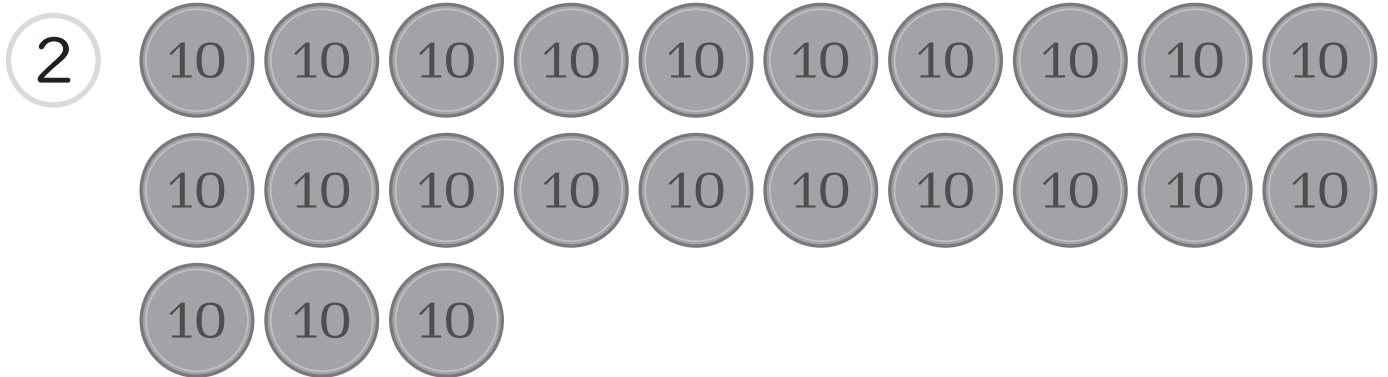


まい数

16 まい

金がかく

160 円




まい数

23 まい

金がかく

230 円



まい数

28 まい

金がかく

280 円