1

◆お金の計算

1000までの数

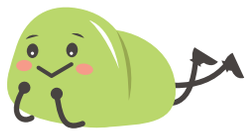

10円玉のまい数と、金がくを答えましょう。

1

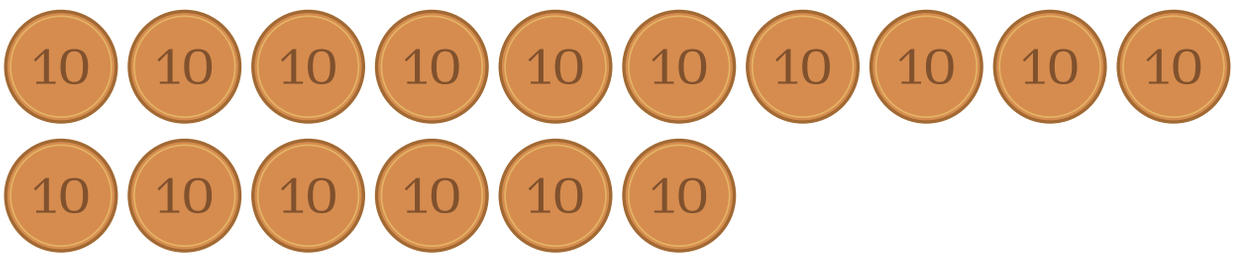

まい数　　まい　　金がく　　円

2

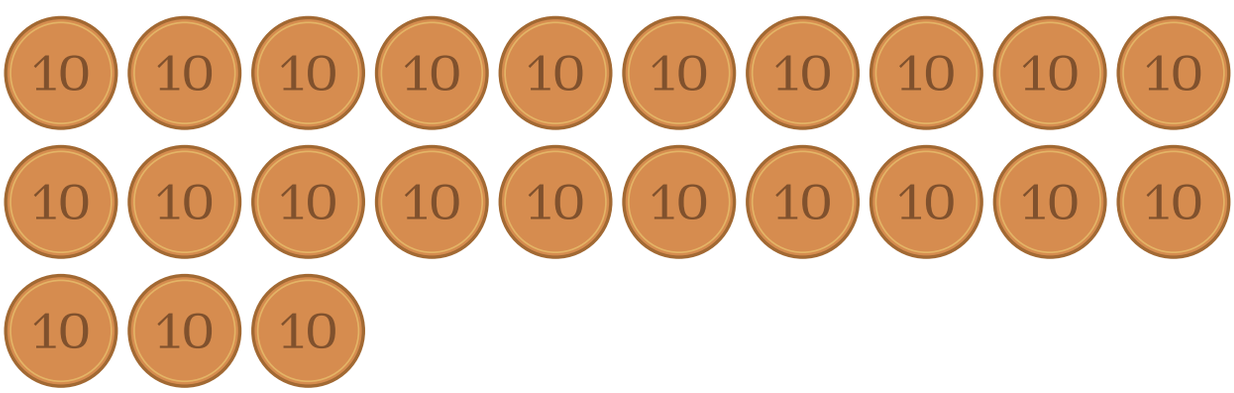

まい数　　まい　　金がく　　円

3

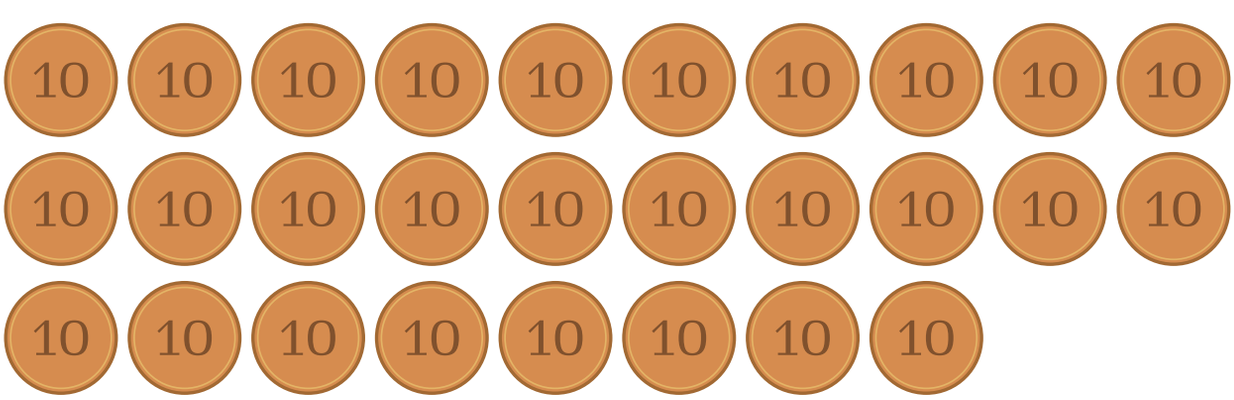

まい数　　まい　　金がく　　円

当プリントはサイト内で無料ダウンロードできます。データの二次配布、有償配布は禁止です。

2

◆お金の計算

1000までの数

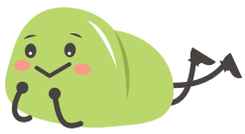

□ 10円玉のまい数と、金がくを答えましょう。

1

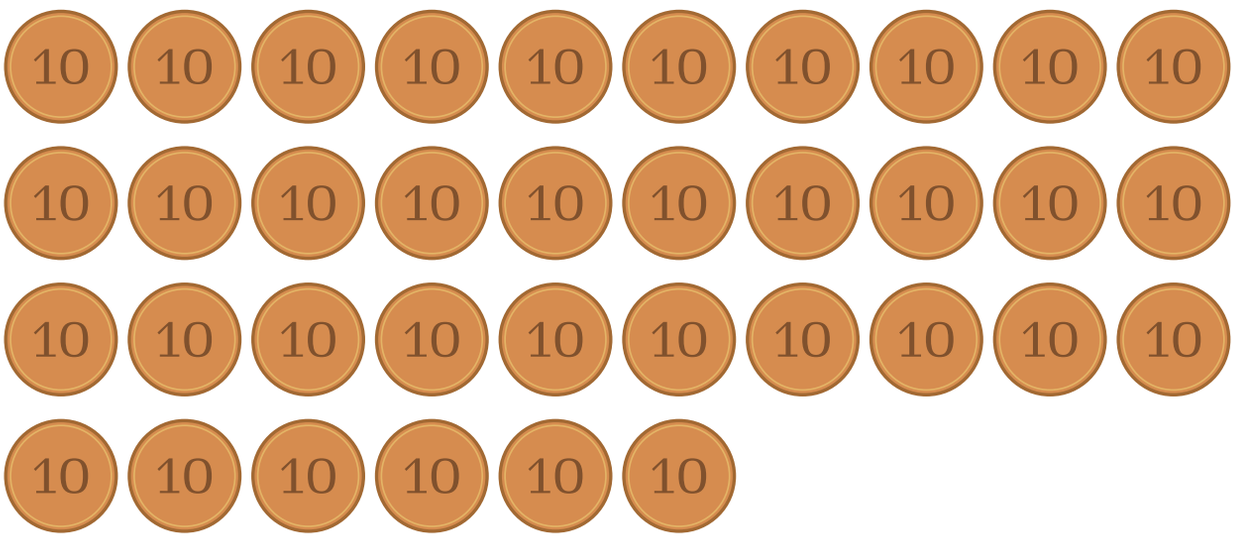

まい数 ＿＿＿＿まい　金がく ＿＿＿＿円

2

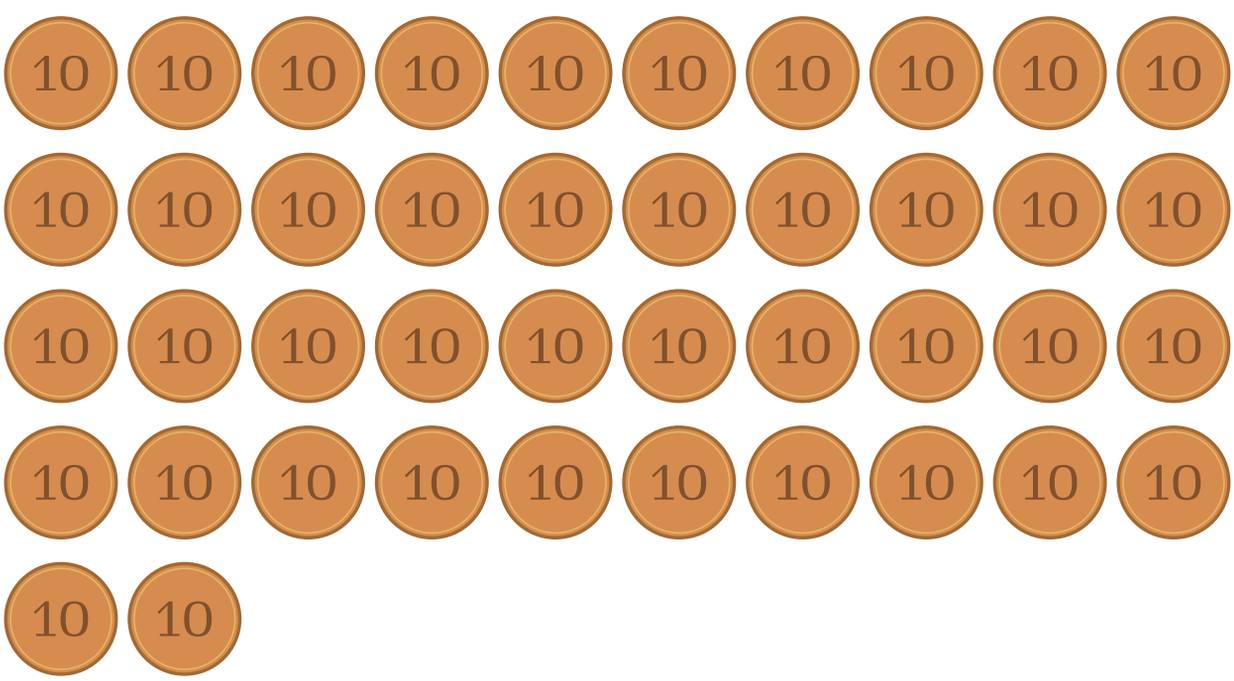

まい数 ＿＿＿＿まい　金がく ＿＿＿＿円

当プリントはサイト内で無料ダウンロードできます。データの二次配布、有償配布は禁止です。