1

◆お金の計算

1000までの数

10円玉のまい数と、金がくを答えましょう。

1

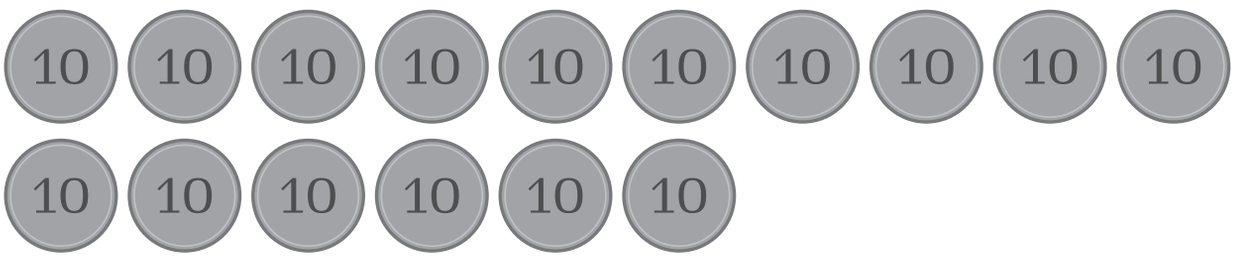

まい数　16　まい　　金がく　160　円

2

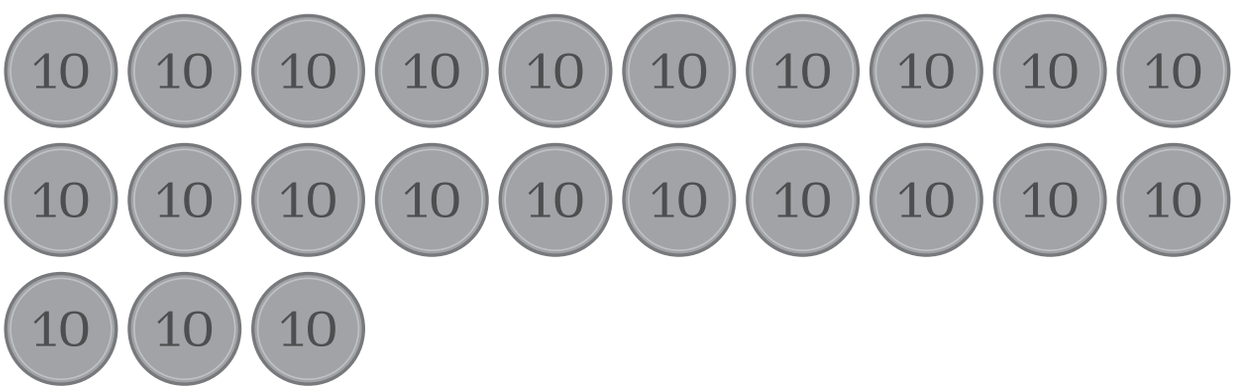

まい数　23　まい　　金がく　230　円

3

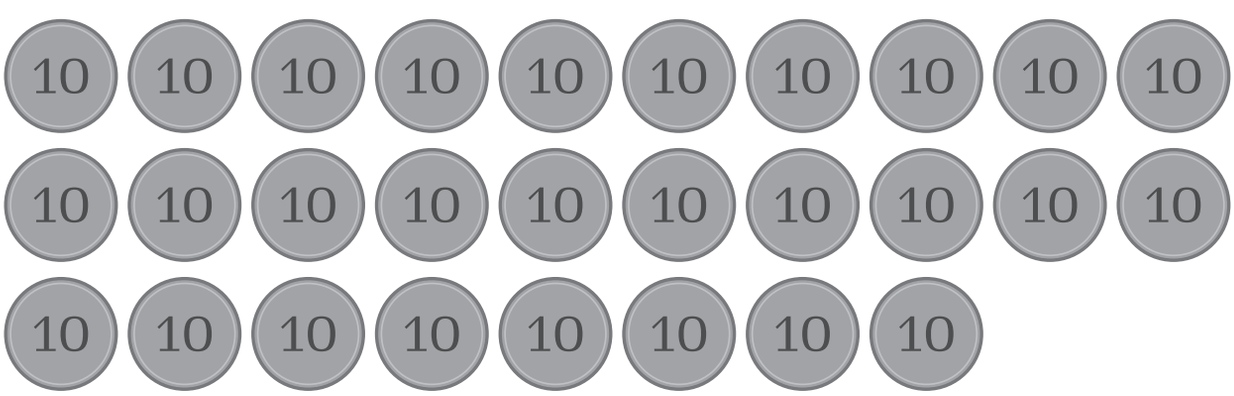

まい数　28　まい　　金がく　280　円

当プリントはサイト内で無料ダウンロードできます。データの二次配布、有償配布は禁止です。

2

◆お金の計算

1000までの数

□ 10円玉のまい数と、金がくを答えましょう。

1

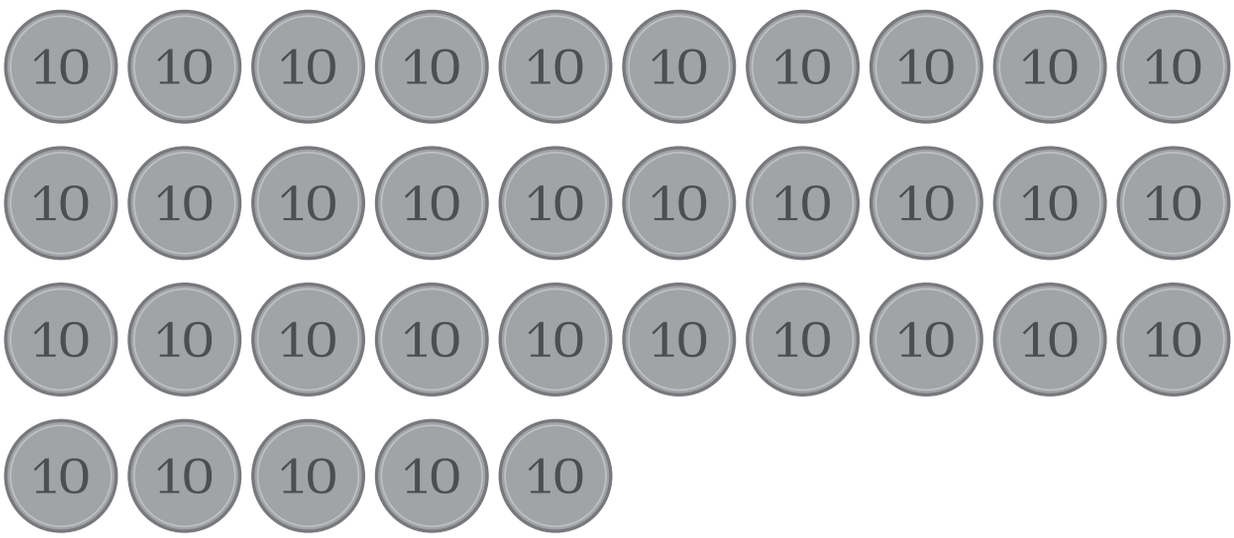

まい数 35 まい　金がく 350 円

2

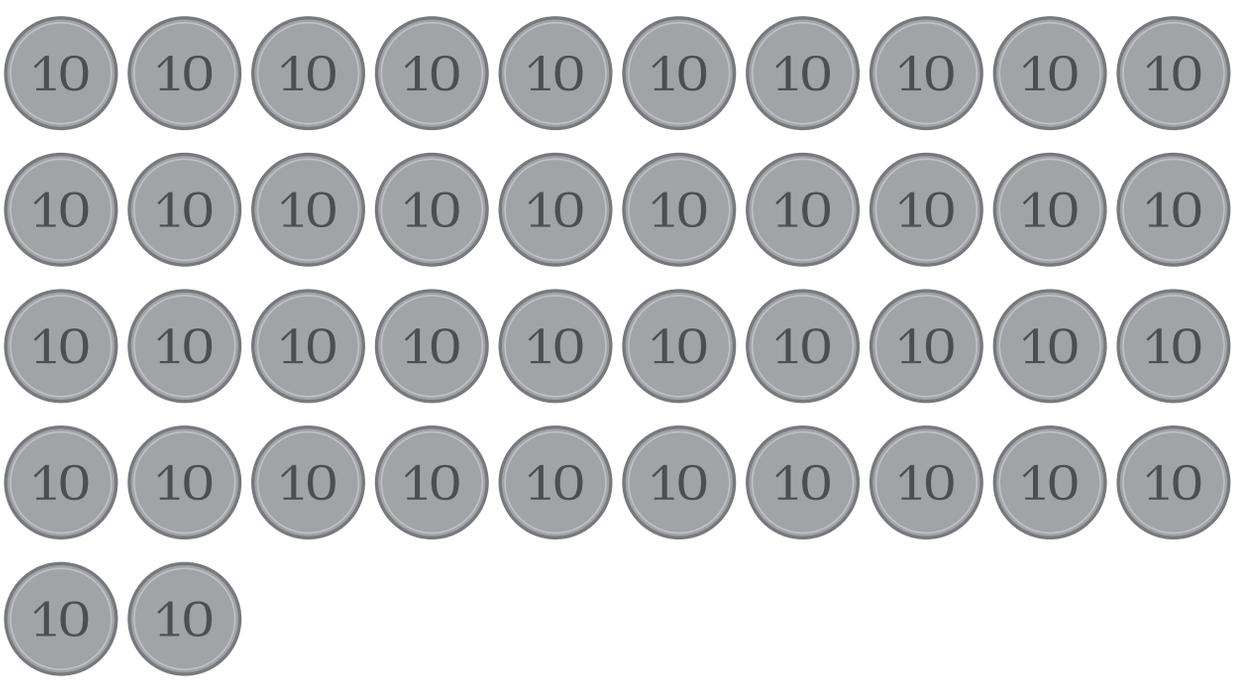

まい数 42 まい　金がく 420 円

当プリントはサイト内で無料ダウンロードできます。データの二次配布、有償配布は禁止です。