1

◆さんすう ぬりえ

たしざん

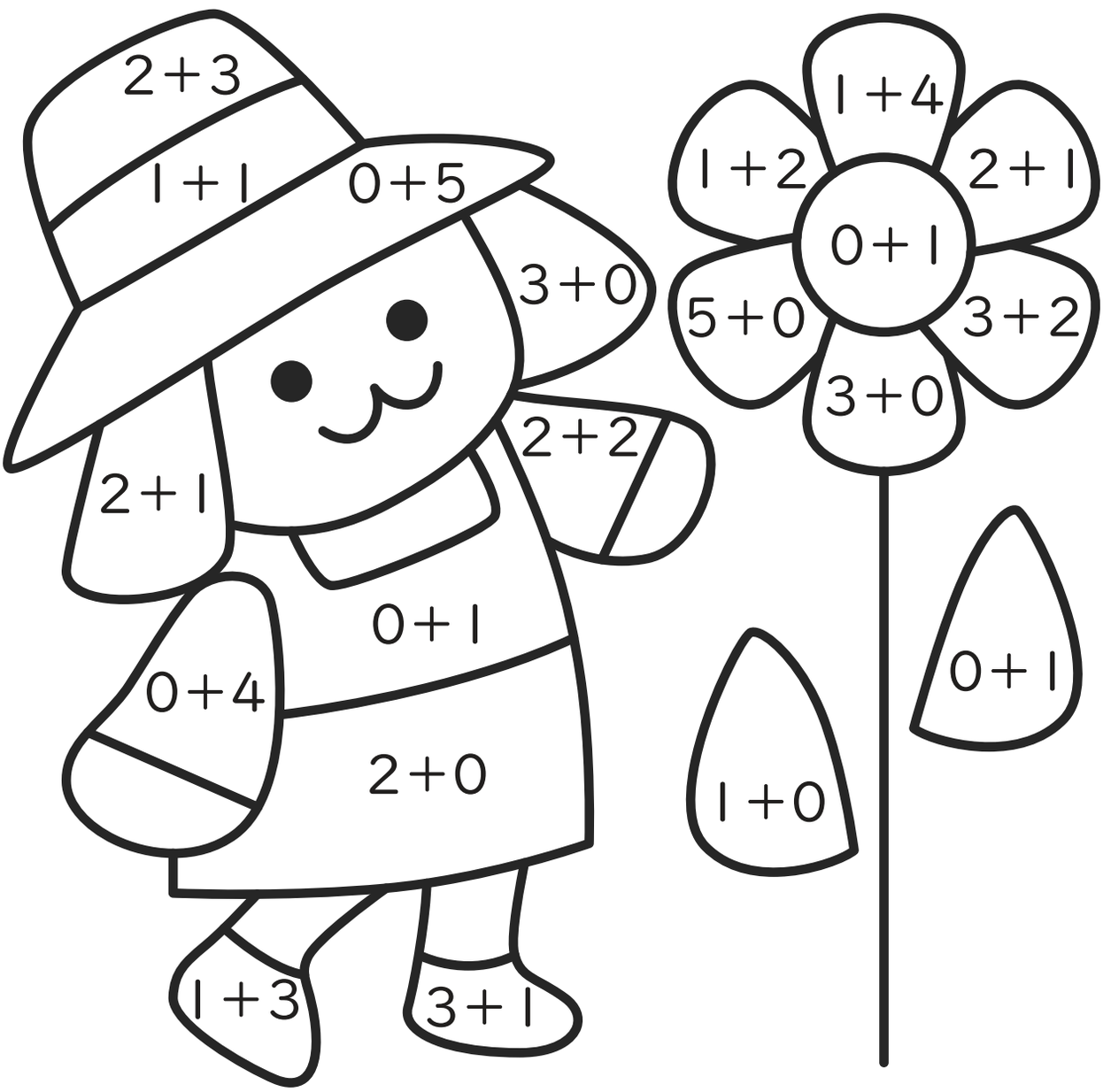

けいさんをして、こたえにあった いろを ぬりましょう。

1＝　2＝　3＝　4＝　5＝

じゆうに いろを きめましょう。

まめつぶワーク
(http://mameppu.com/)
当プリントはサイト内で無料ダウンロードできます。データの二次配布、有償配布は禁止です。

2

◆さんすう ぬりえ

たしざん

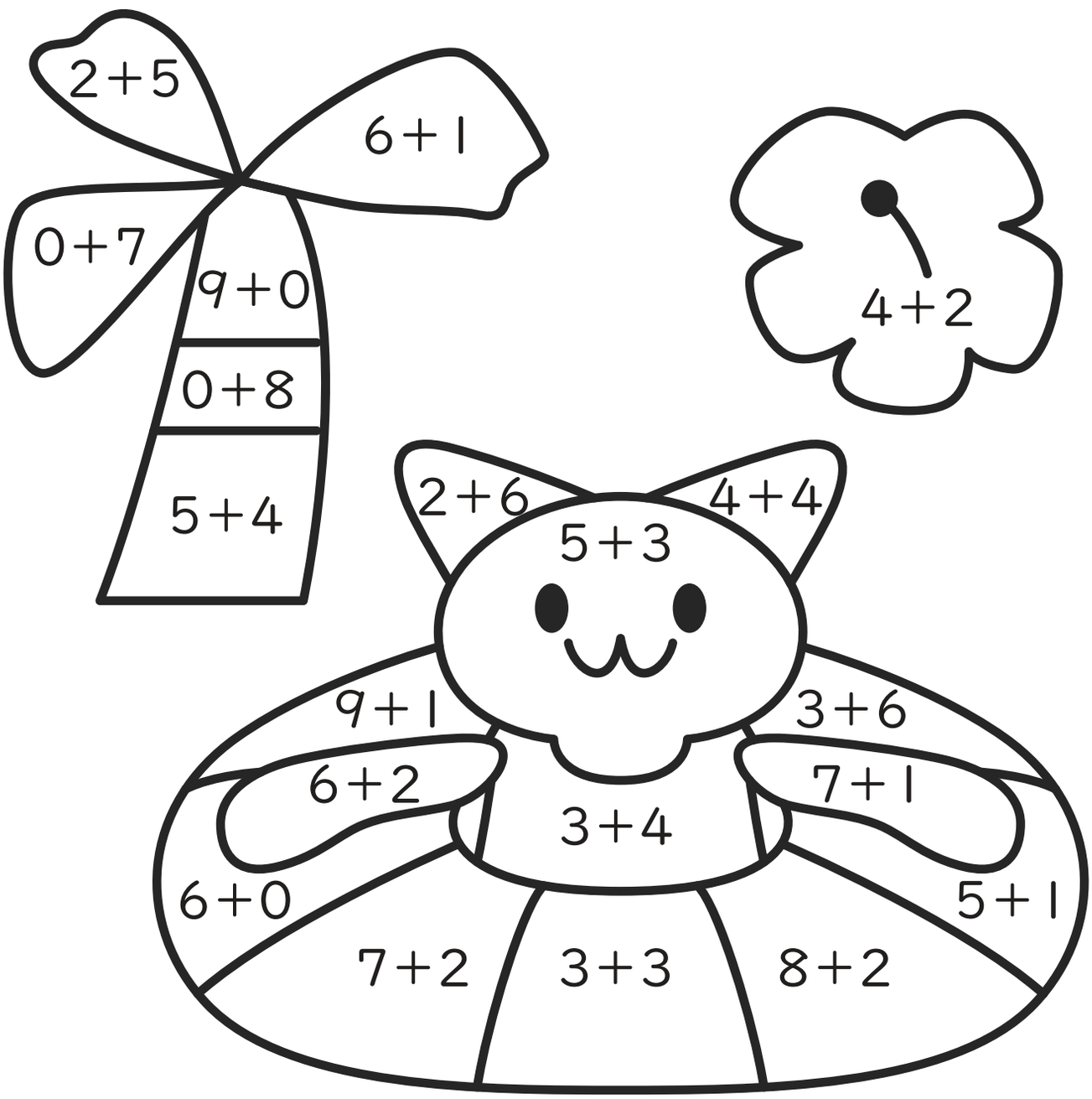

けいさんをして、こたえにあった いろを ぬりましょう。

6＝　7＝　8＝　9＝　10＝

じゆうに いろを きめましょう。

まめつぶワーク
(http://mameppu.com/)
当プリントはサイト内で無料ダウンロードできます。データの二次配布、有償配布は禁止です。